Geometrie – pracovní list 14

1.

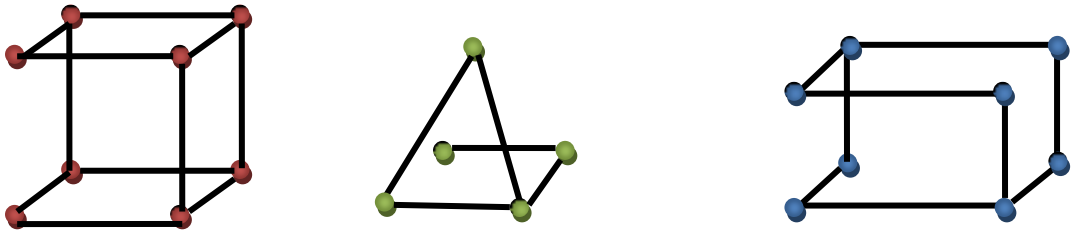

Prohlédni si vymodelované geometrické útvary pomocí plastelíny a špejlí. Dokresli chybějící špejle. Geometrické útvary pomocí plastelíny a špejlí vymodeluj.

2.

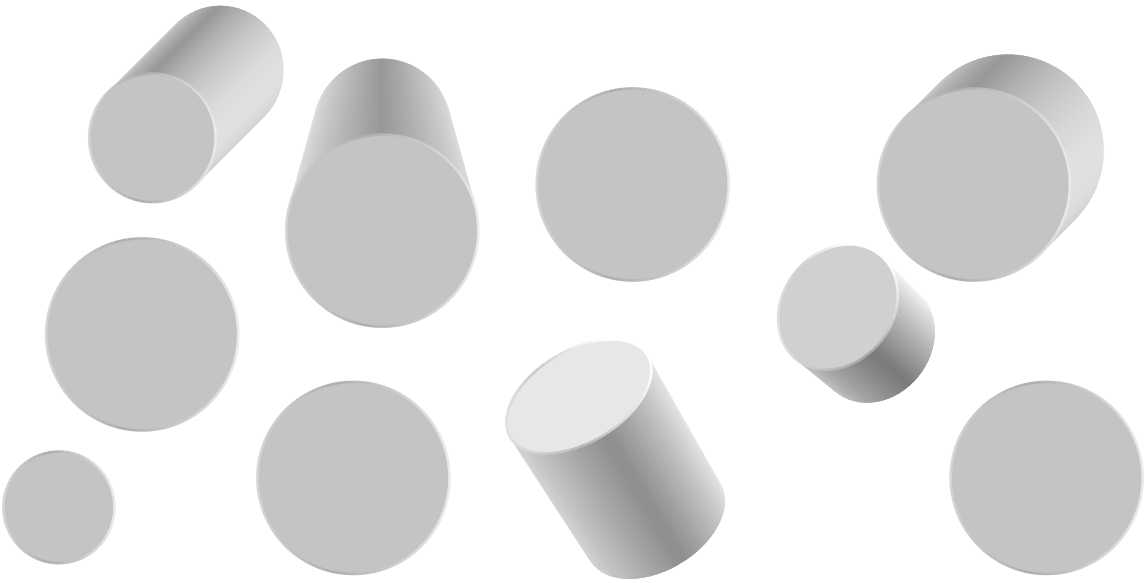

Spočítej, kolik může být v obrázku koulí. Proč jenom „může být“?

V obrázku může být …… koulí.

3.

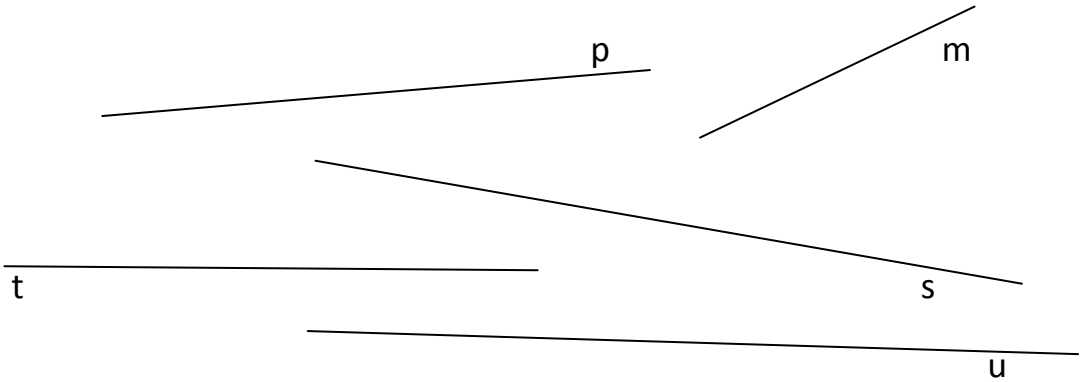

Zapiš přímky, které vidíš na obrázku.

……