Geometrie – pracovní list 18

1.

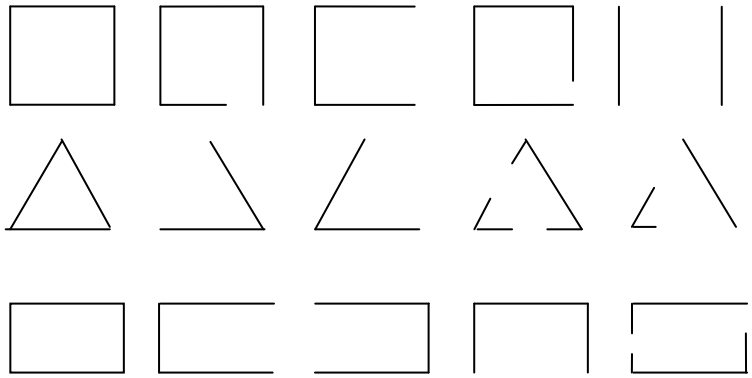

Dokresli, vybarvi a pojmenuj všechny geometrické útvary.

……

……

……

2.

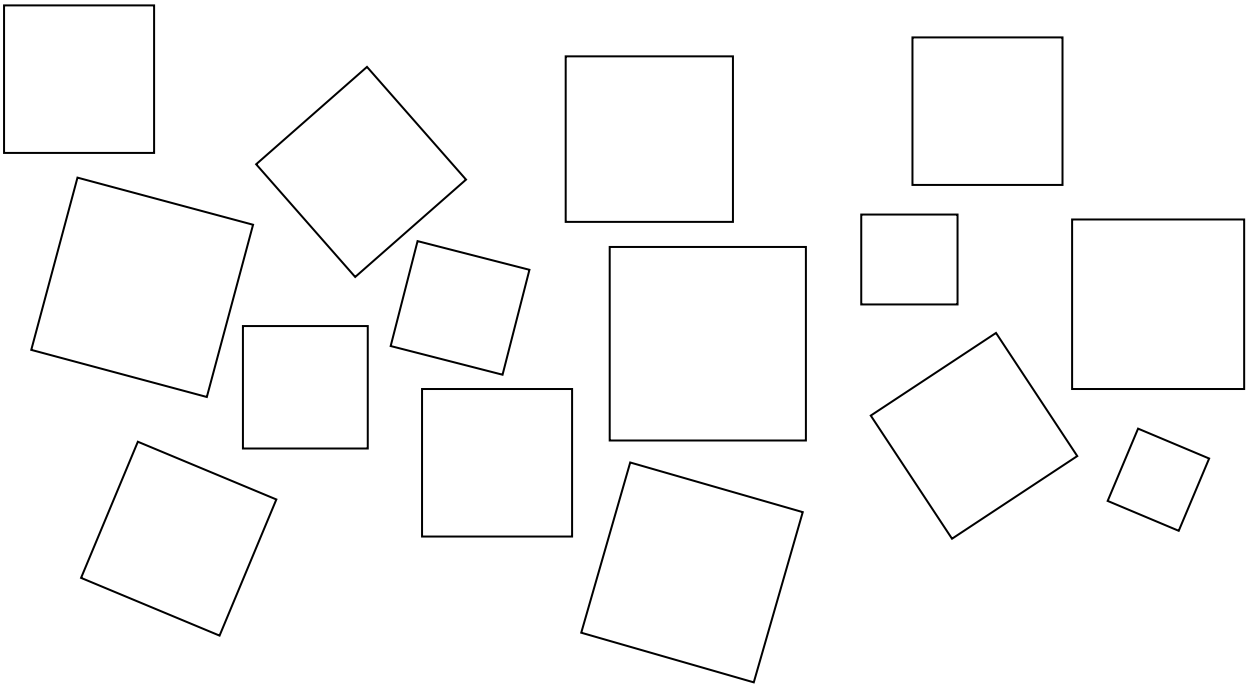

Na obrázku jsou čtverce, z nichž 6 je stejných – lze z nich vyrobit krychli. Škrtni ty čtverce, které nelze použít na výrobu krychle.

3.

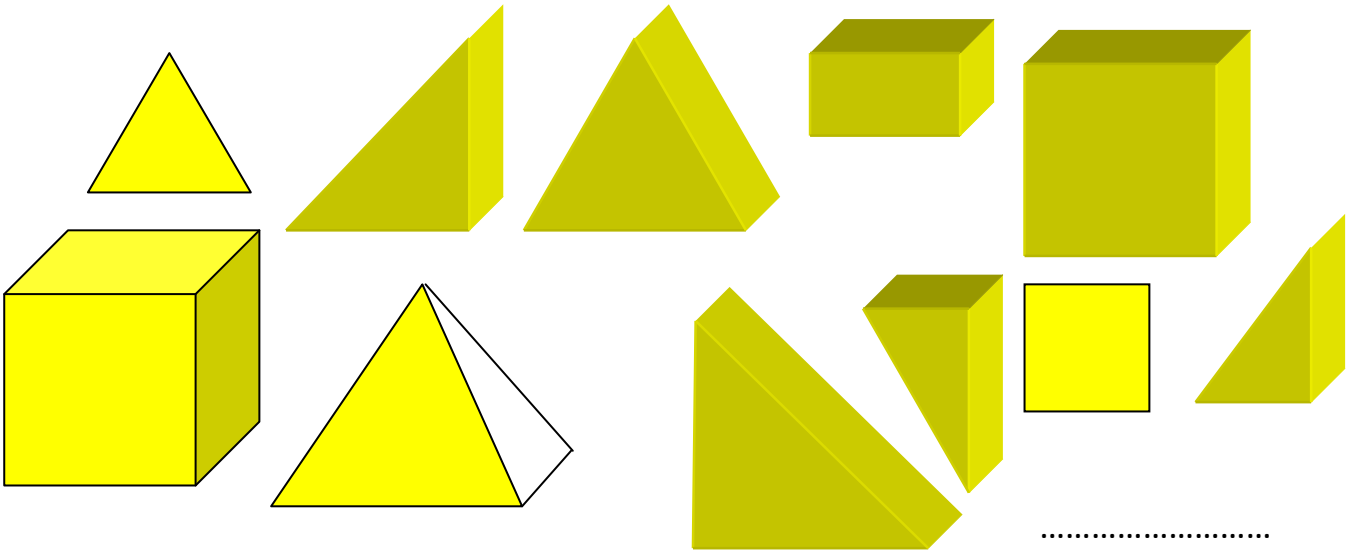

Spočítej, kolik je nejméně a kolik může být nejvíce na obrázku jehlanů.

……